WERKBLAD
OPTISCHE ILLUSIES

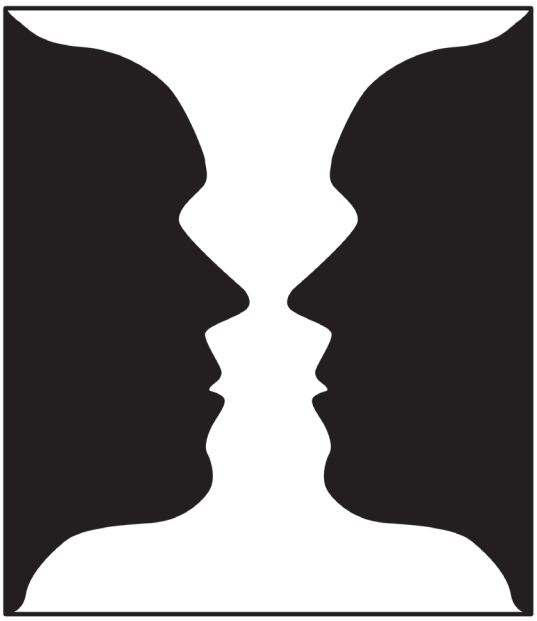

Wat zie je, twee gezichten of een vaas?

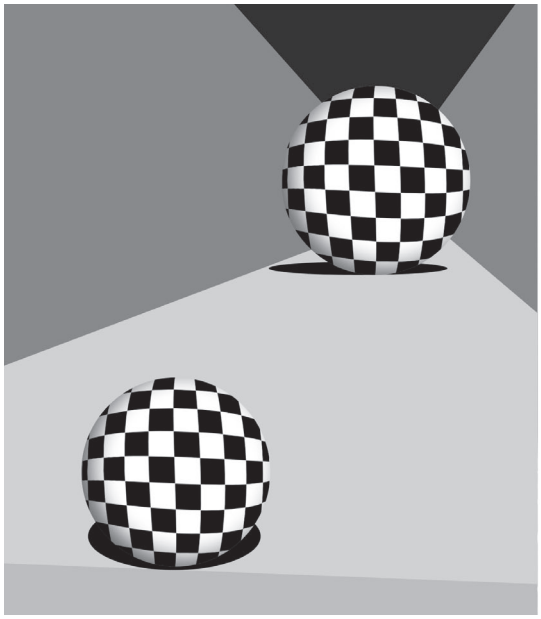

Welke bol is groter?

Antwoord: ze zijn allebei even groot.

WERKBLAD (vervolg)

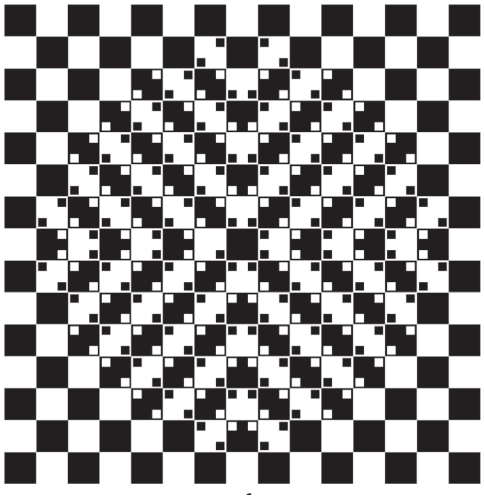

Hebben deze vierkantjes allemaal dezelfde vorm?

Antwoord: ze zijn allemaal gelijk.

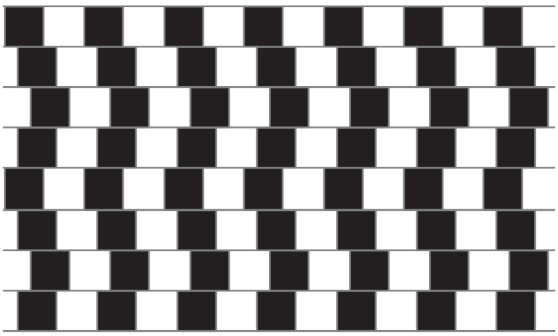

Lopen de lijnen recht of gebogen?

Antwoord: recht.

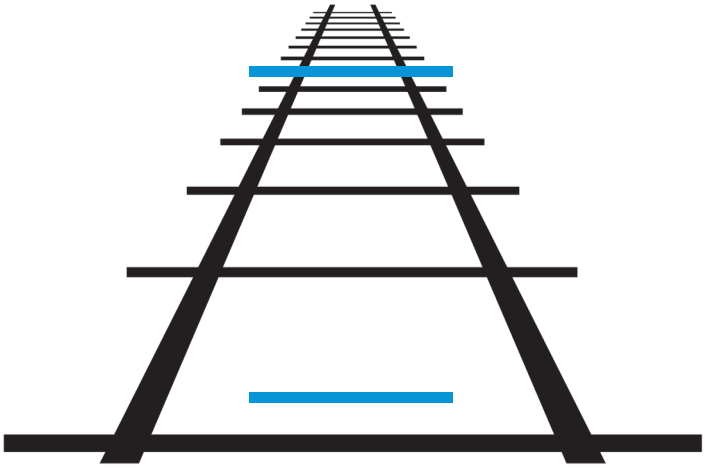

Welke lijn is langer?

Antwoord: ze zijn even lang.